PAAIGI

Contables

Pensamiento Matemático

1 Respuestas

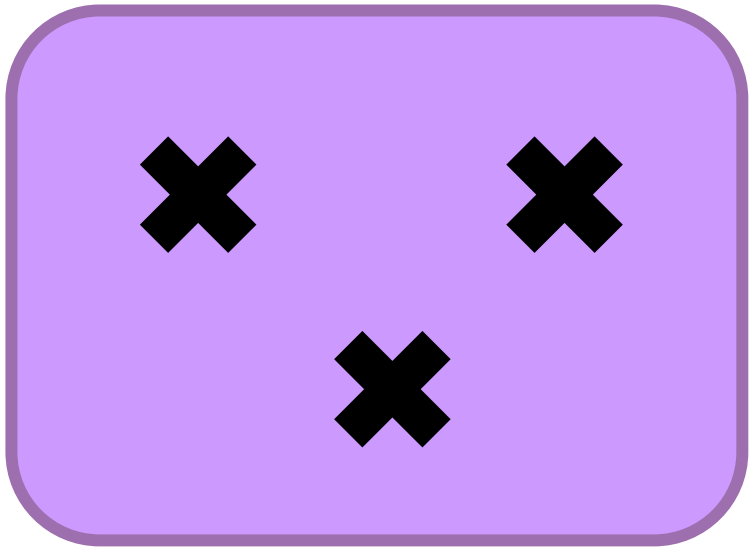

2 Objetos contables

5

2

3

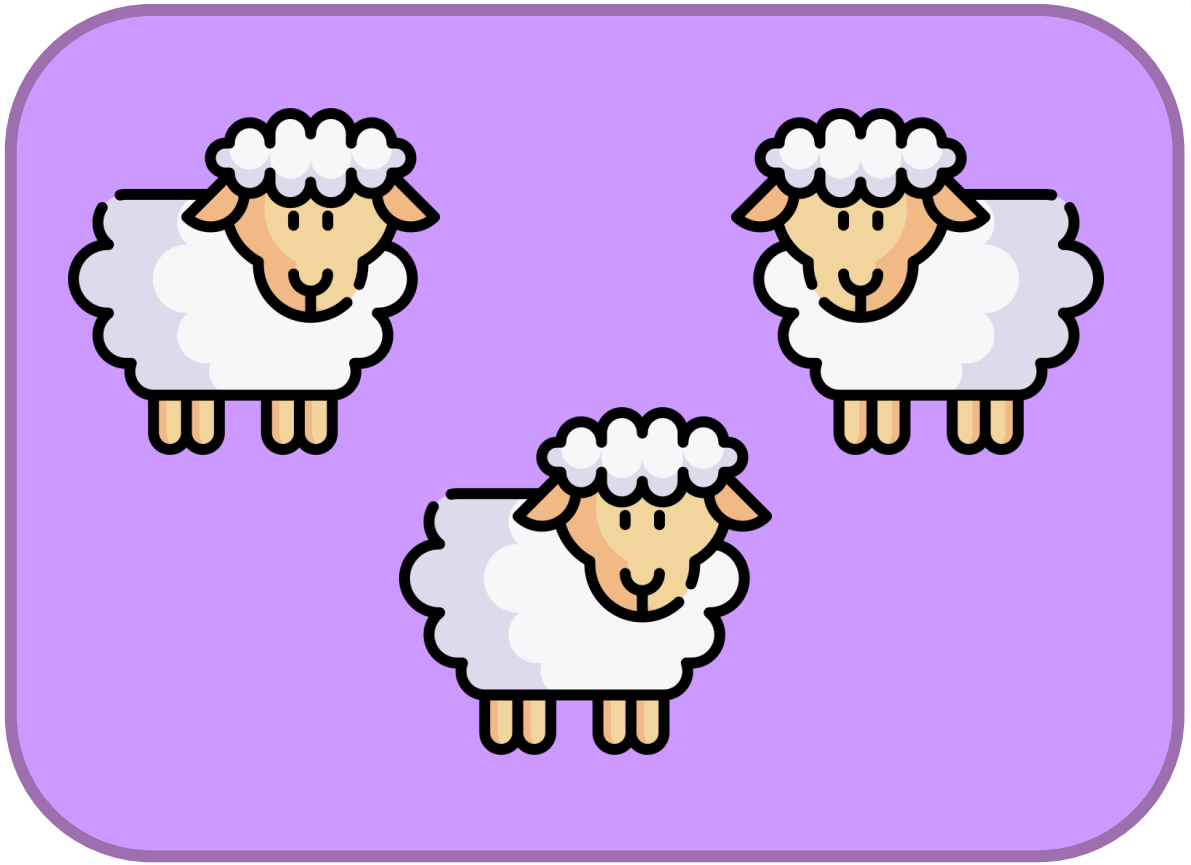

3 Rodea la respuesta correcta tras analizar los objetos.

PAAIGI

¿Cuántos hay?

5

2

3

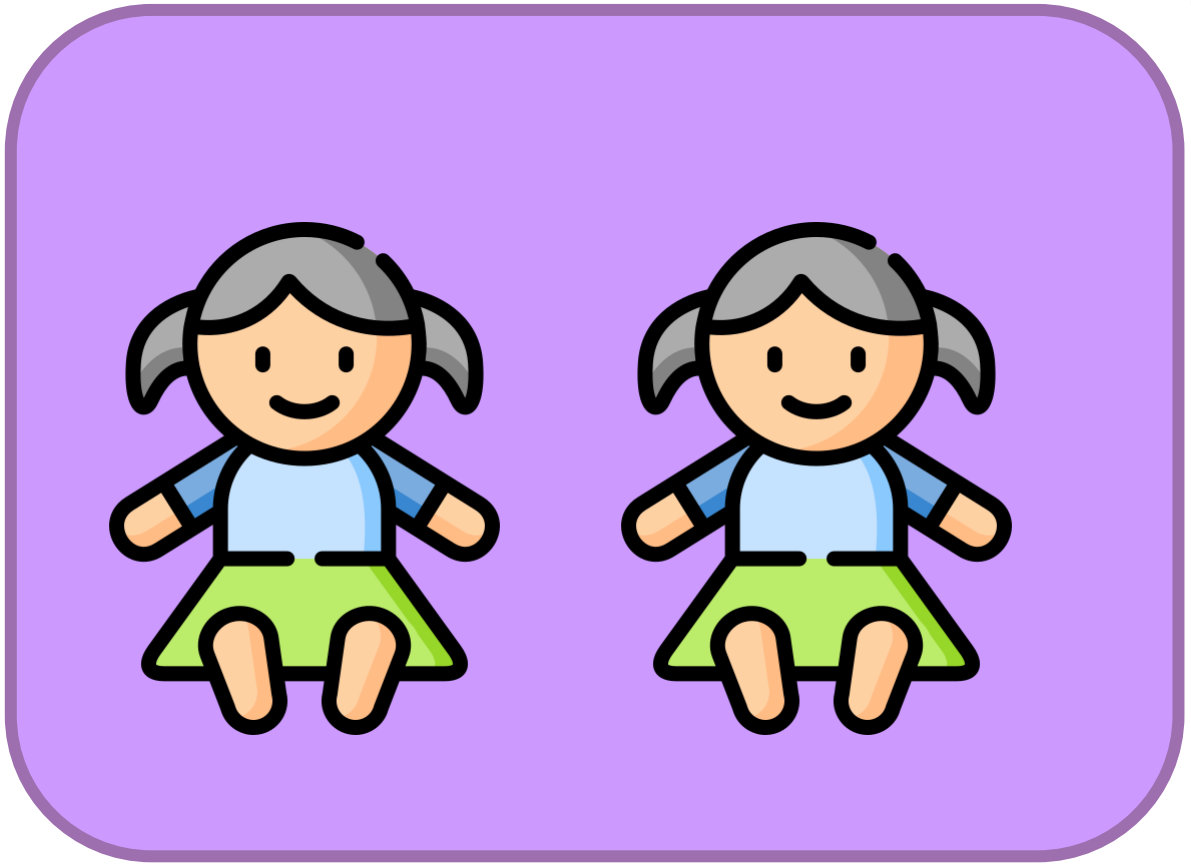

¿Cuántos hay?

PAAIGI

6

2

4

¿Cuántos hay?

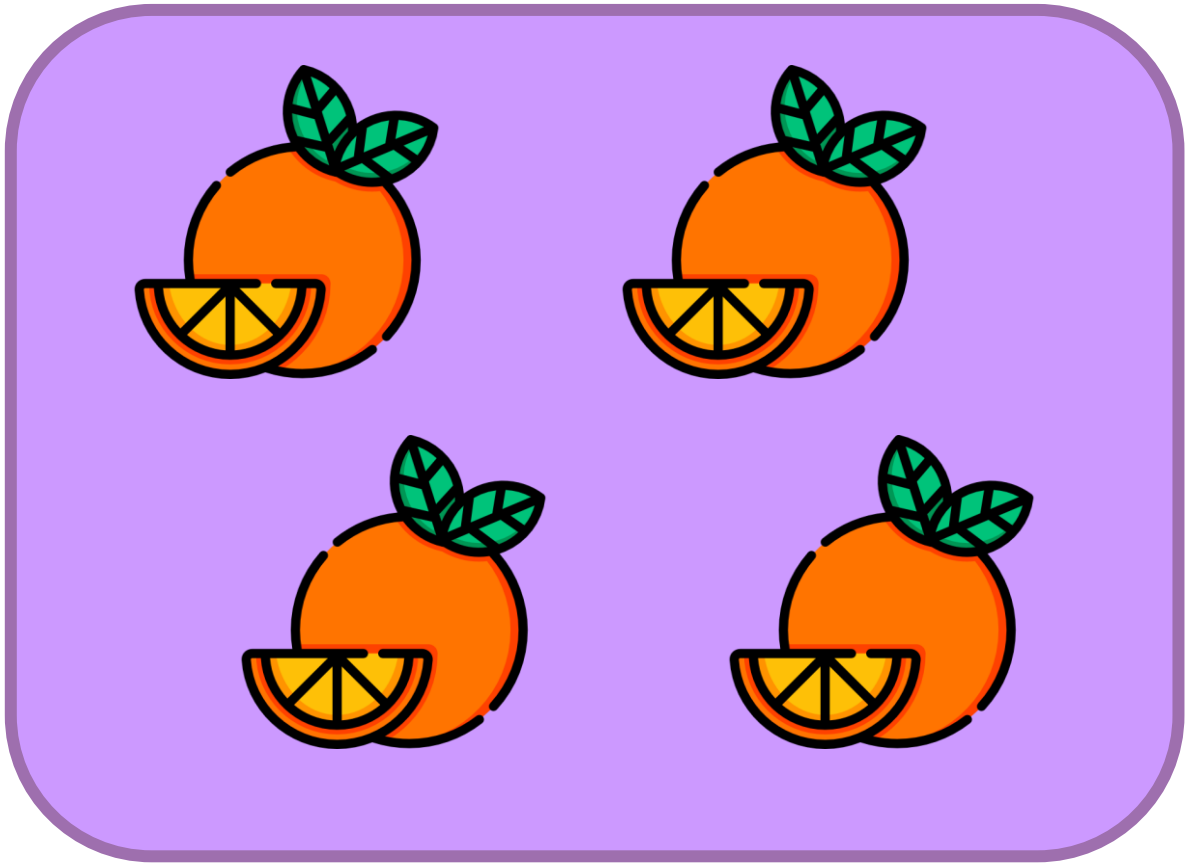

PAAIGI

4

1

5

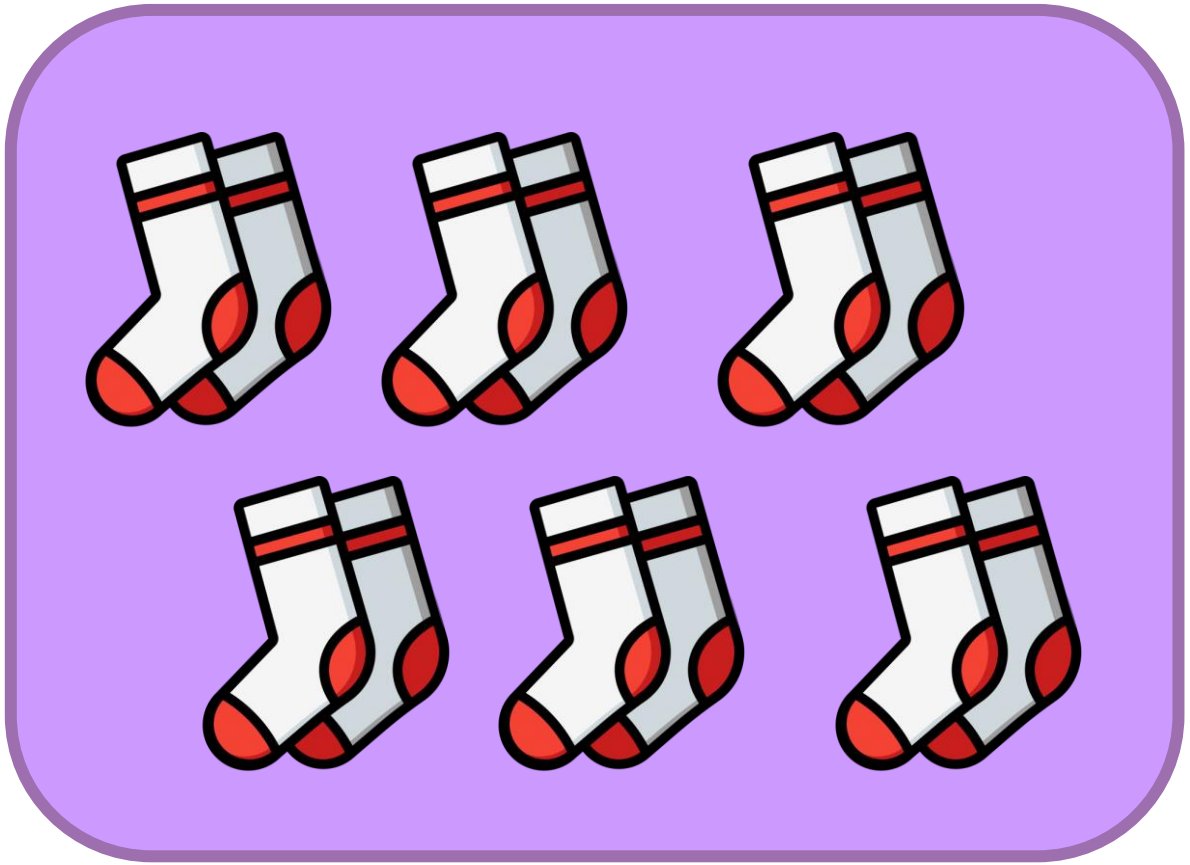

¿Cuántos hay?

PAAIGI

1

4

6

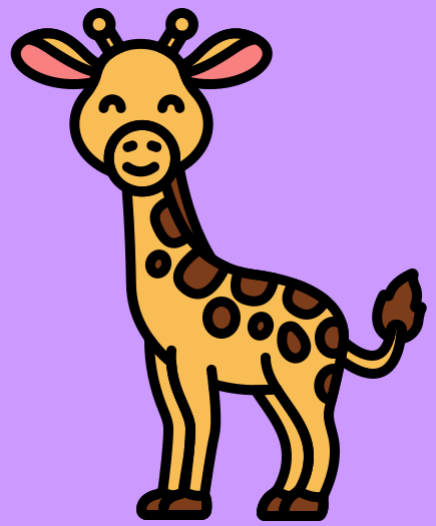

¿Cuántos hay?

PAAIGI

3

1

5

¿Cuántos hay?

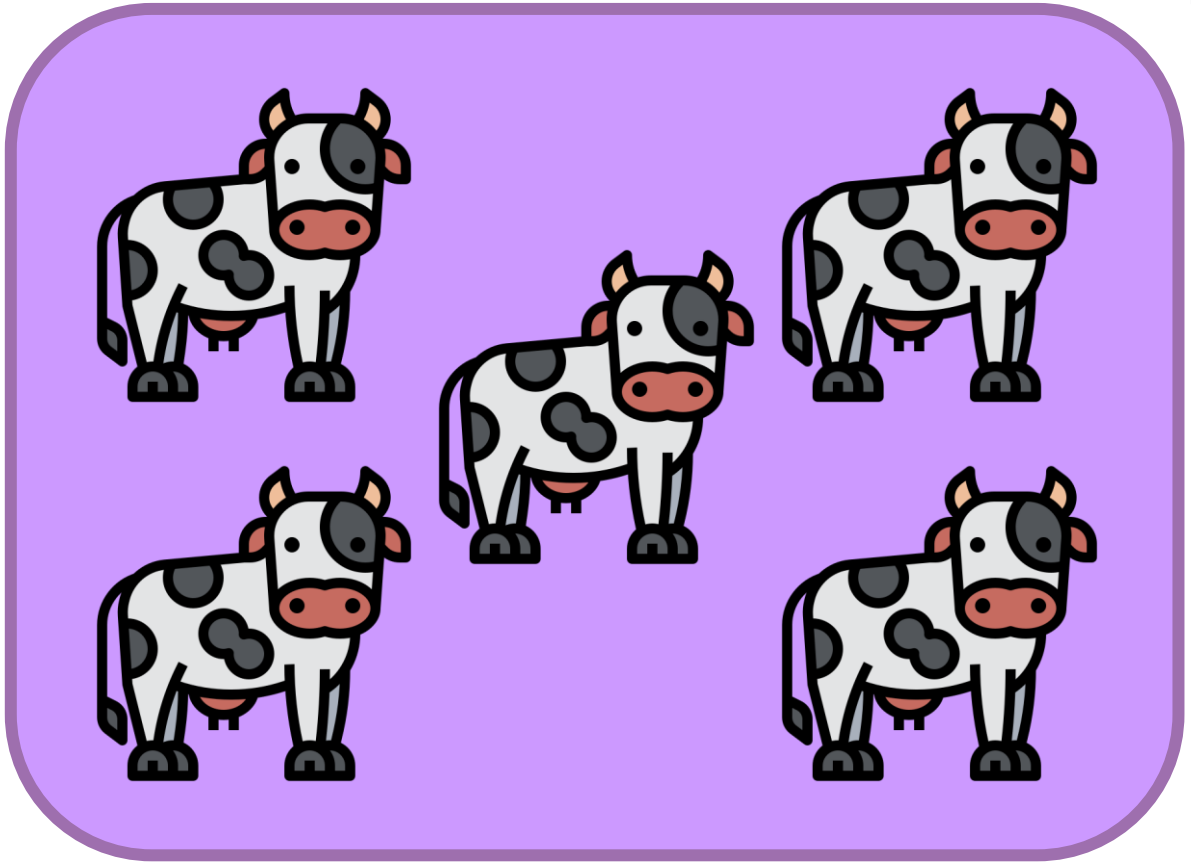

PAAIGI

2

4

5

¿Cuántos hay?

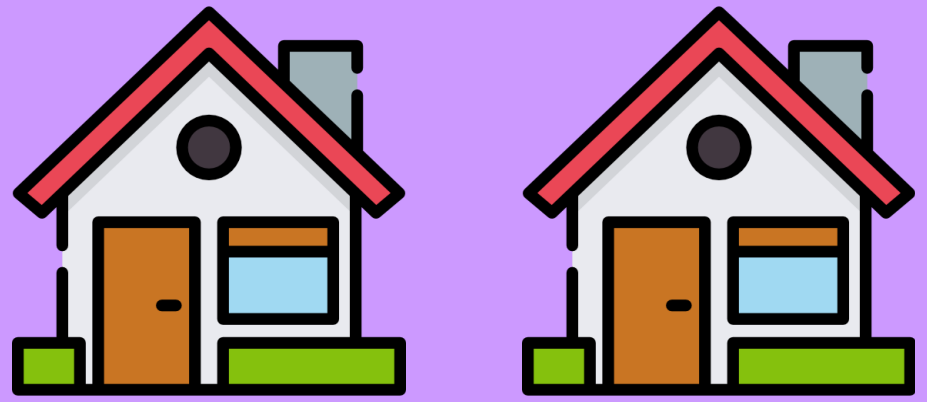

1

2

6

¿Cuántos hay?

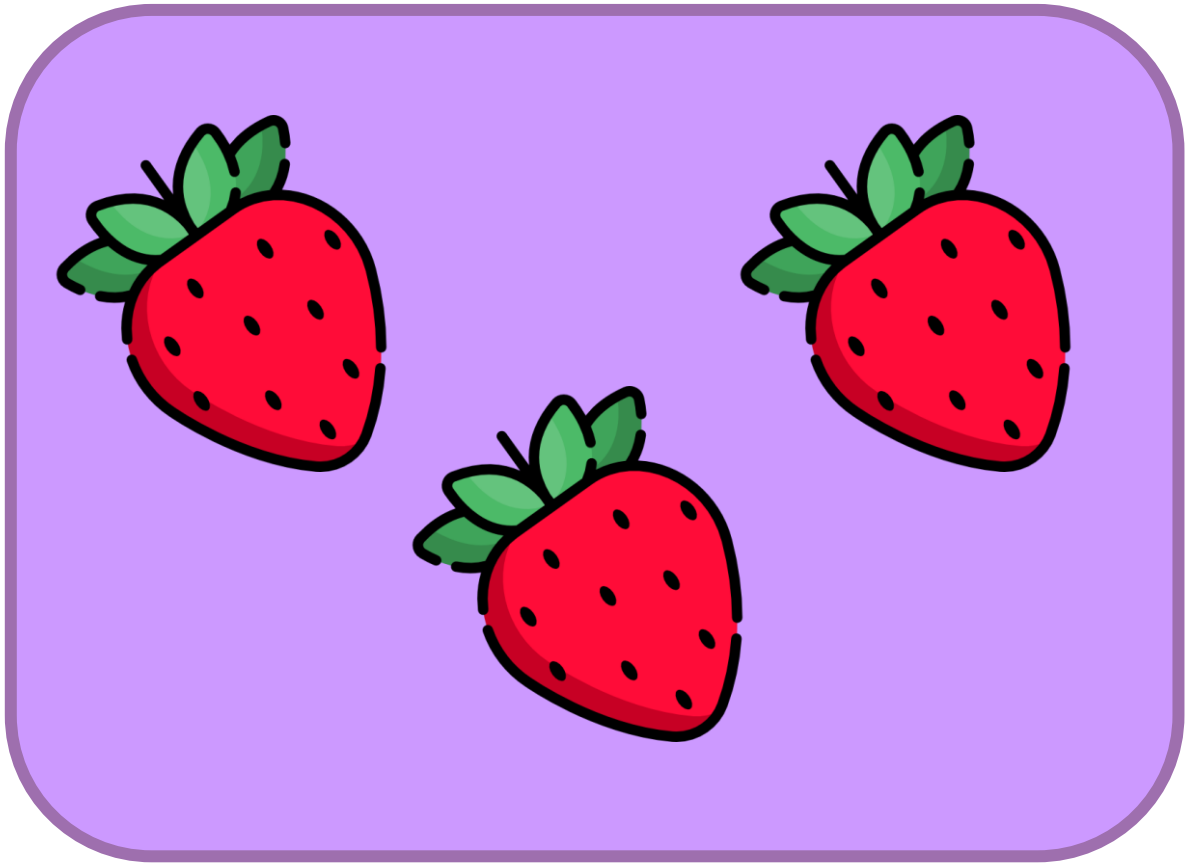

PAAIGI

3

4

1

¿Cuántos hay?

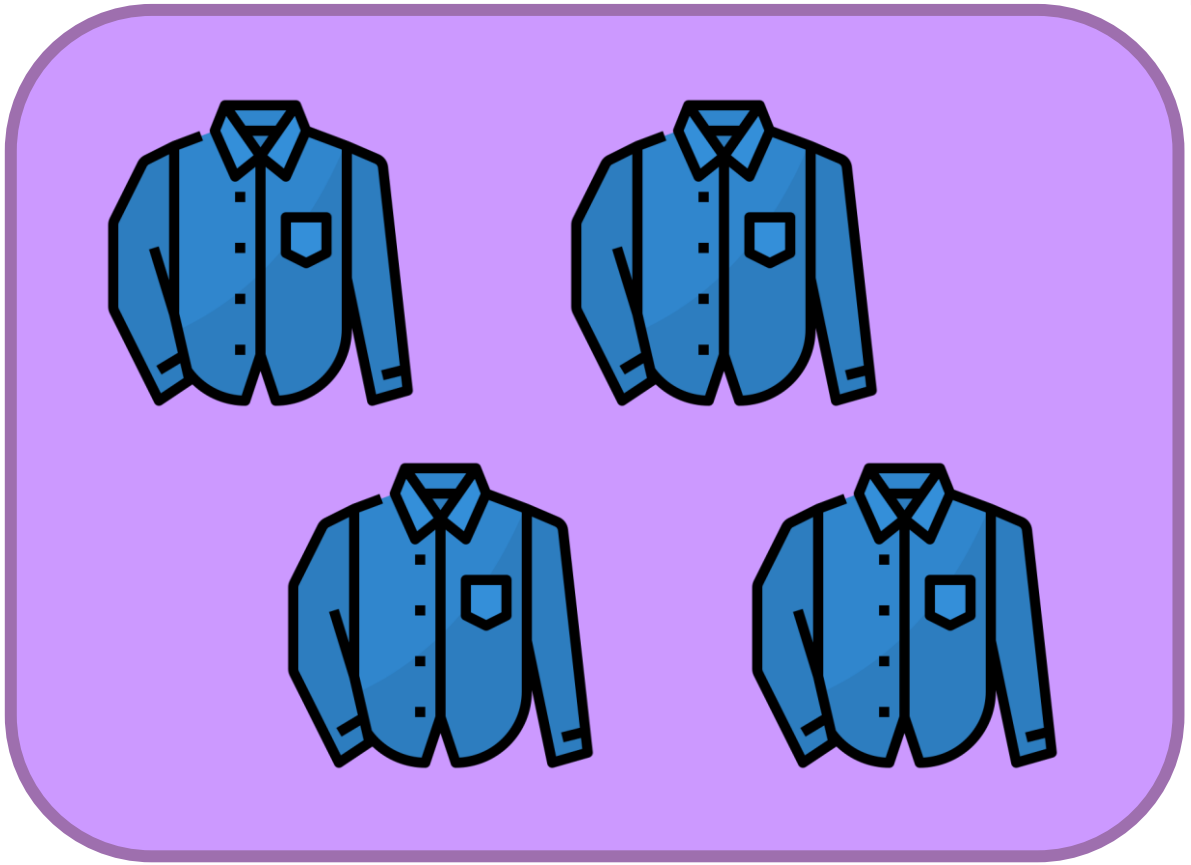

PAAIGI

1

4

2

¿Cuántos hay?

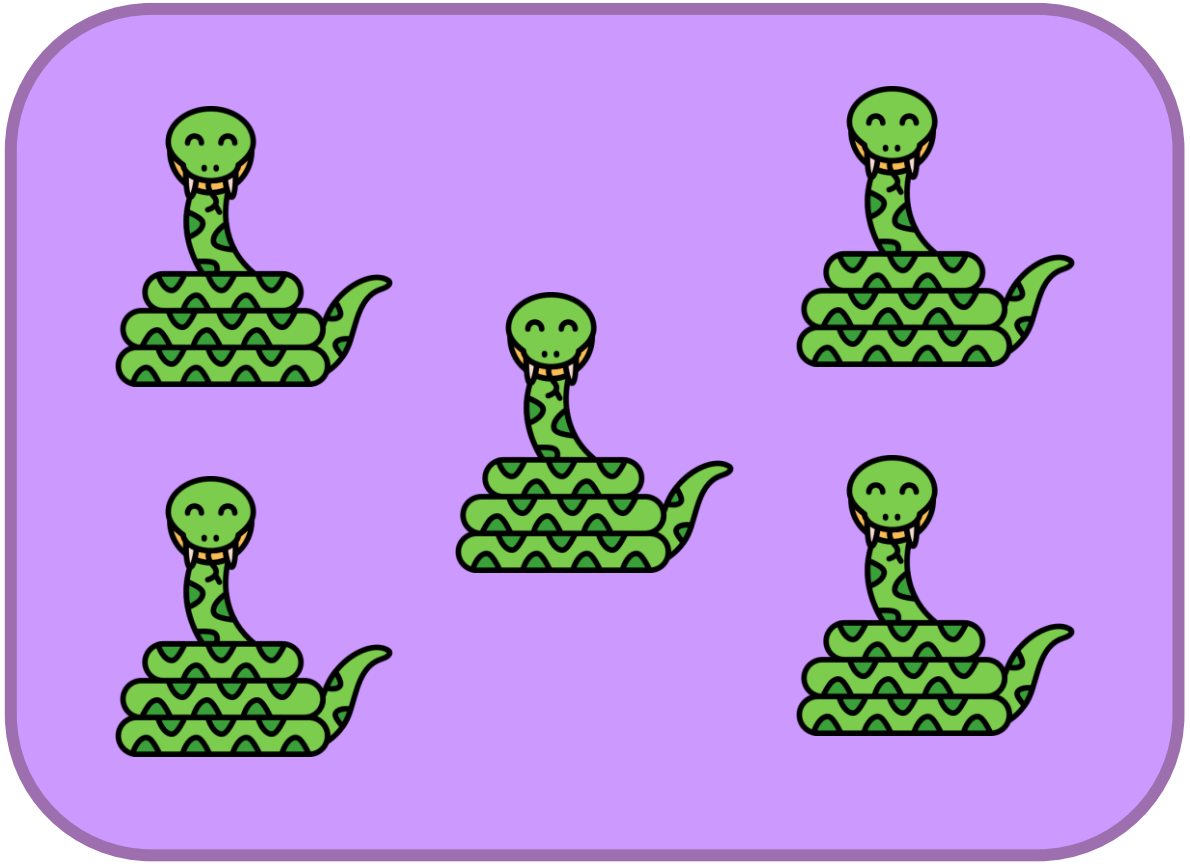

5

3

4

¿Cuántos hay?

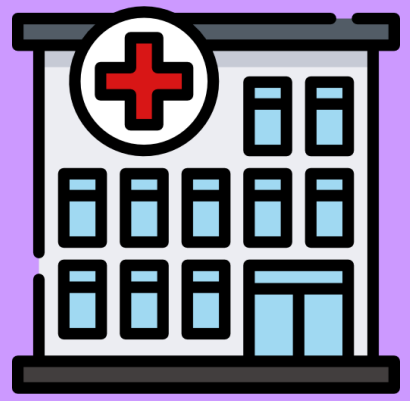

PAAIGI

2

1

4

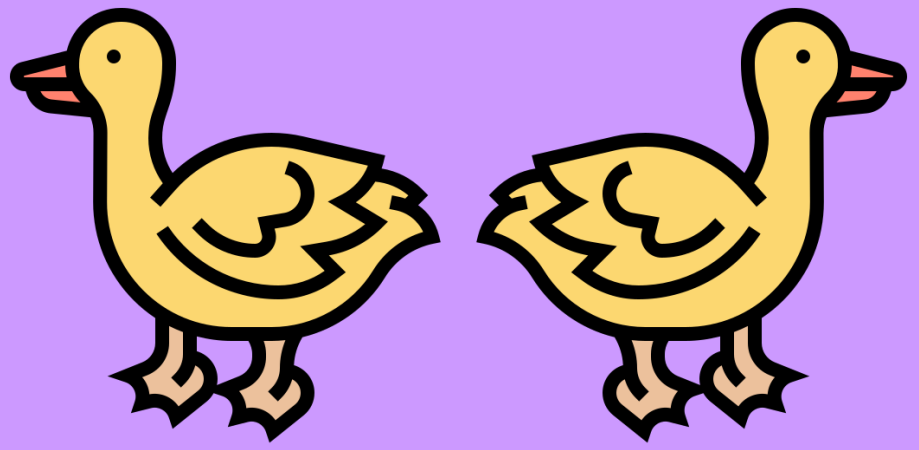

¿Cuántos hay?

PAAIGI

2

5

4

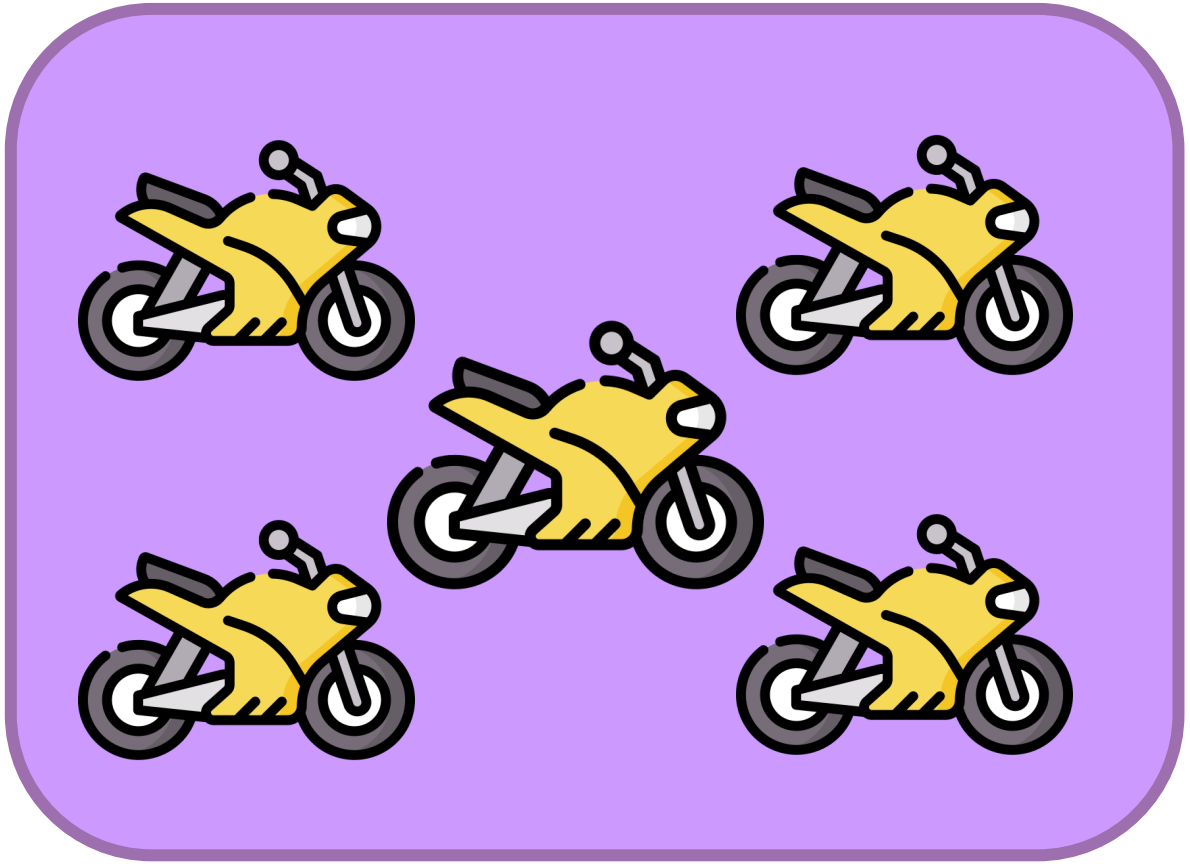

¿Cuántos hay?

PAAIGI

1

3

5

¿Cuántos hay?

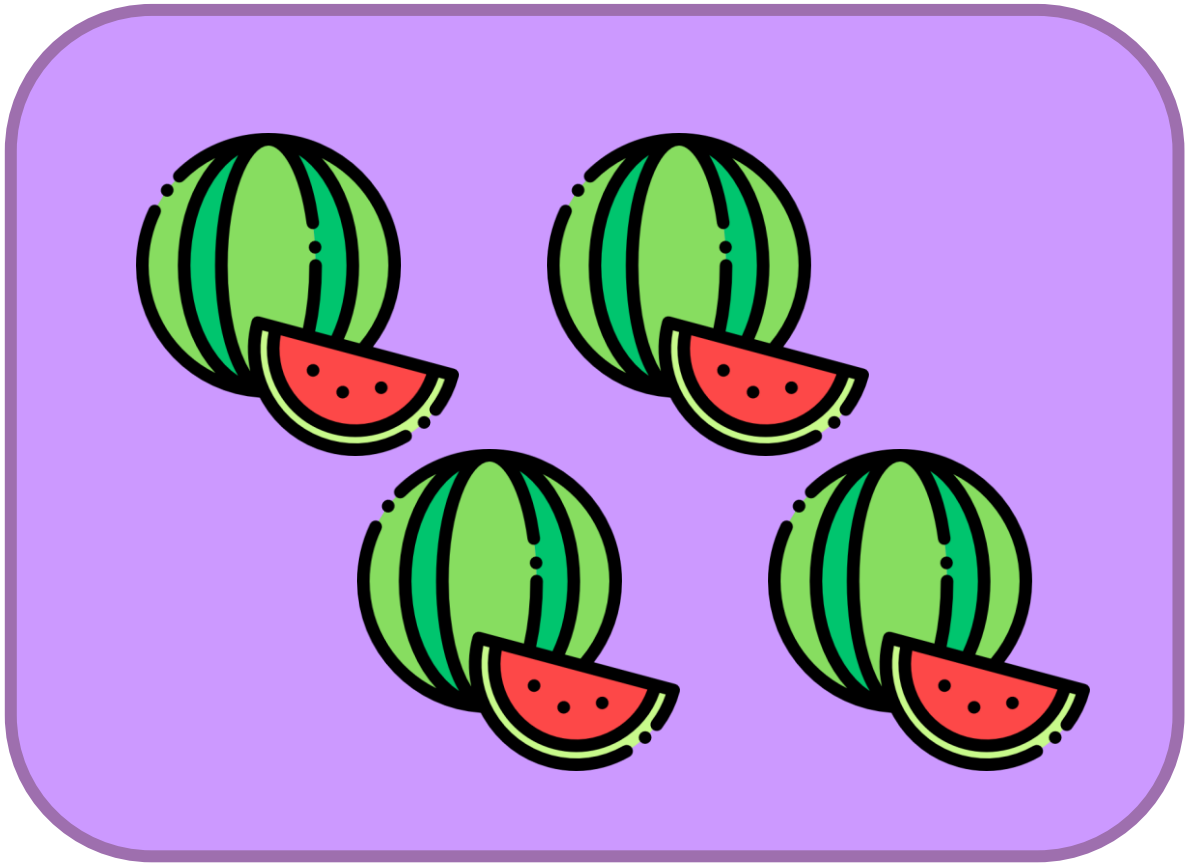

PAAIGI

3

4

1

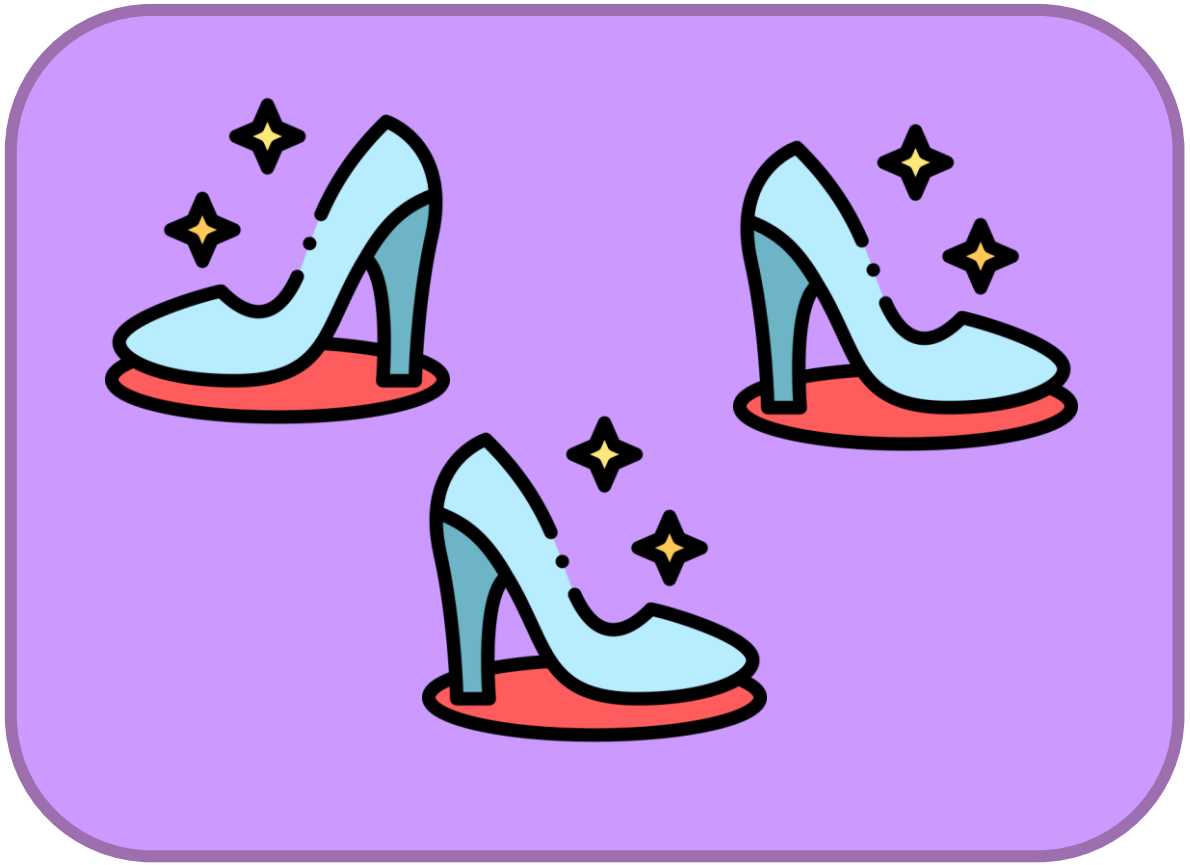

¿Cuántos hay?

PAAIGI

3

4

6

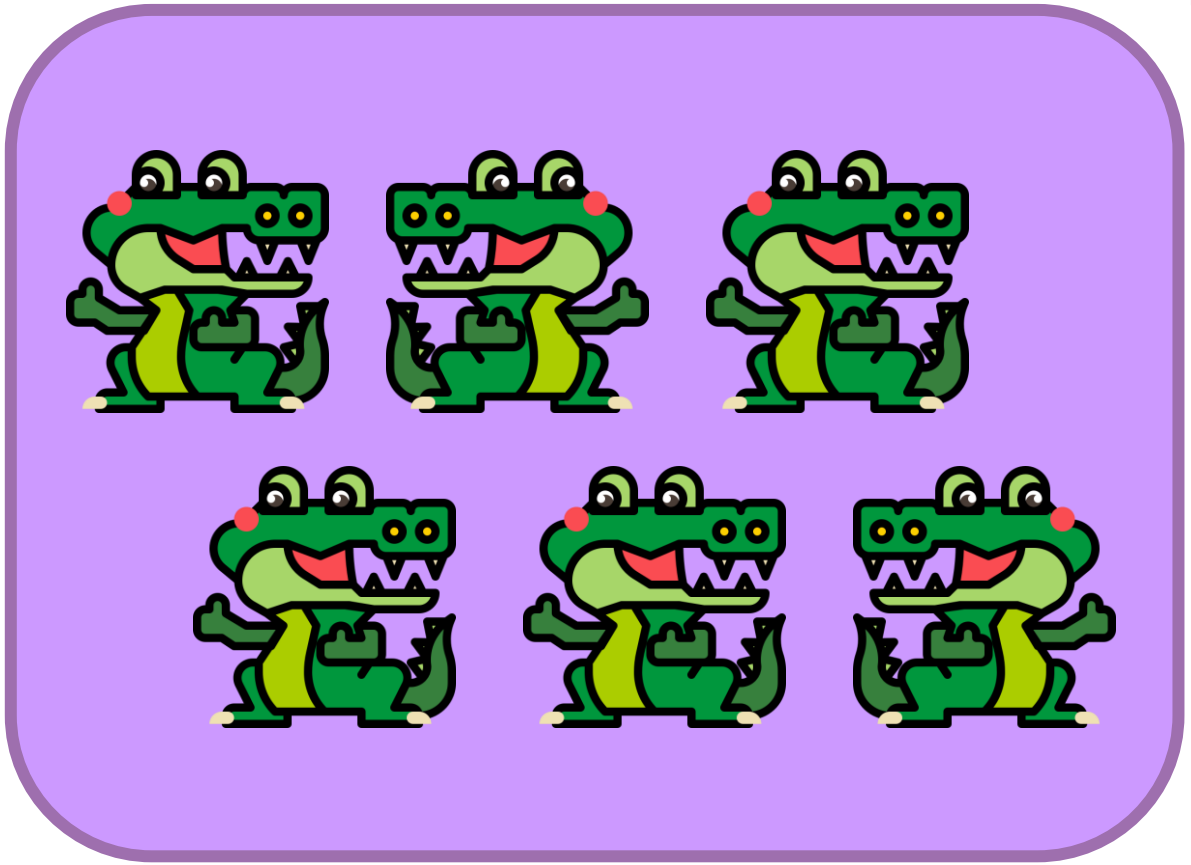

¿Cuántos hay?

PAAIGI

4

2

6